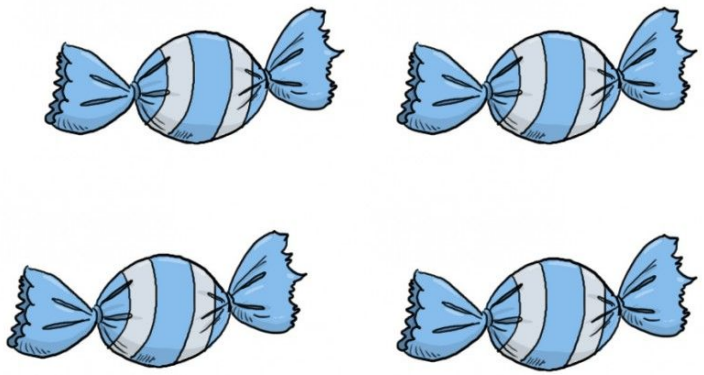

Il y a 4 bonbons.

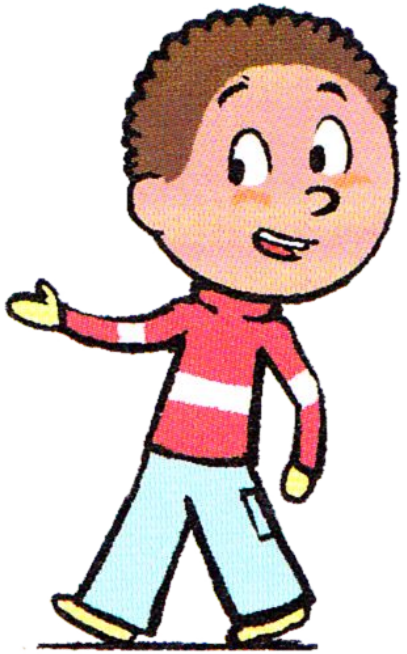

Voici Arthur

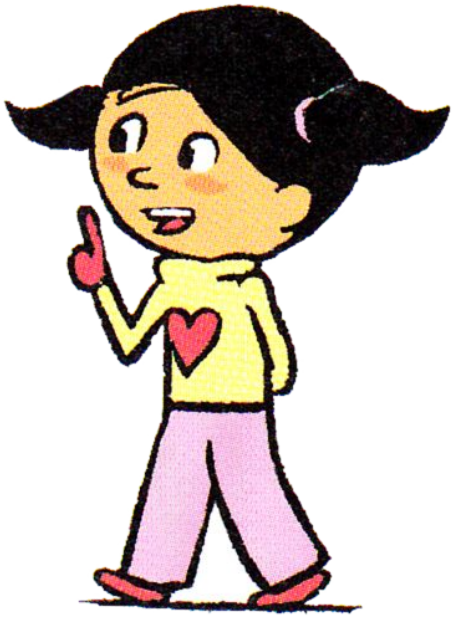

Voici Zoé

On distribue tous les bonbons. Zoé veut avoir plus de bonbons que Arthur.

Combien doit-elle en prendre ?

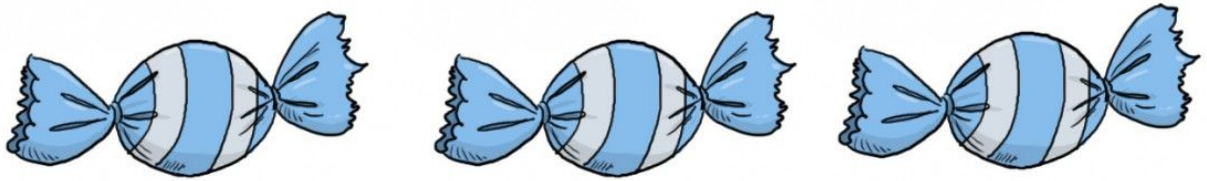

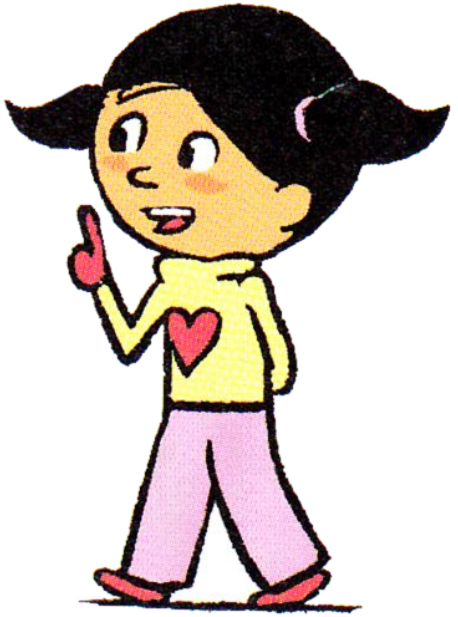

Zoé doit prendre au moins 3 bonbons.

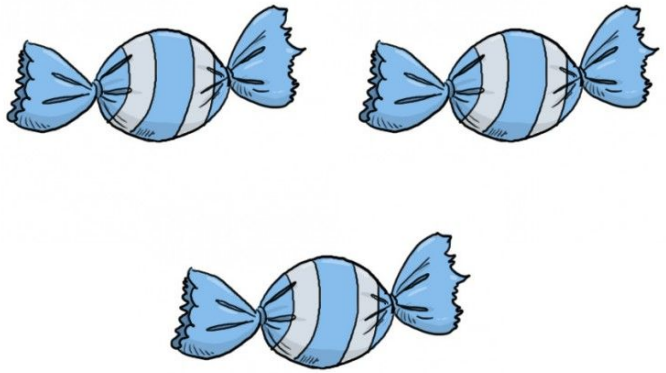

Il y a 3 bonbons.

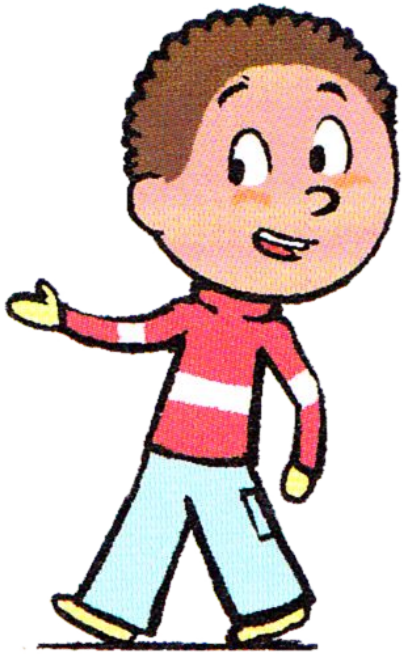

Voici Arthur

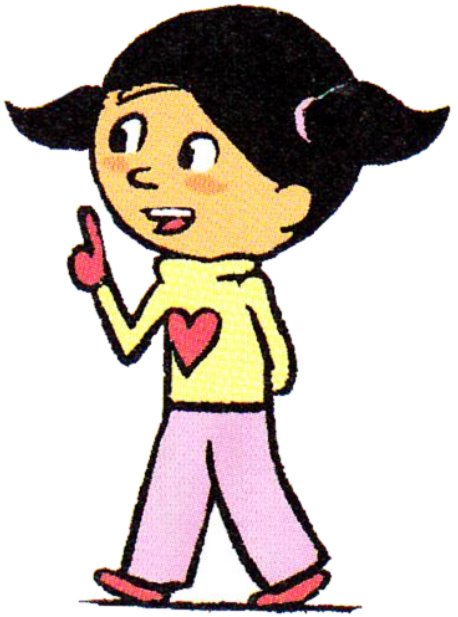

Voici Zoé

On distribue tous les bonbons. Zoé veut avoir moins de bonbons que Arthur.

Combien doit-elle en prendre ?

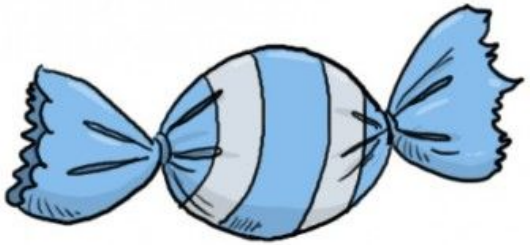

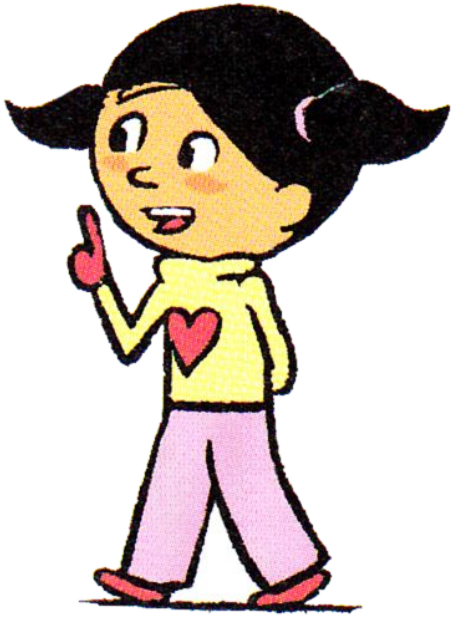

Zoé doit prendre 1 bonbon.

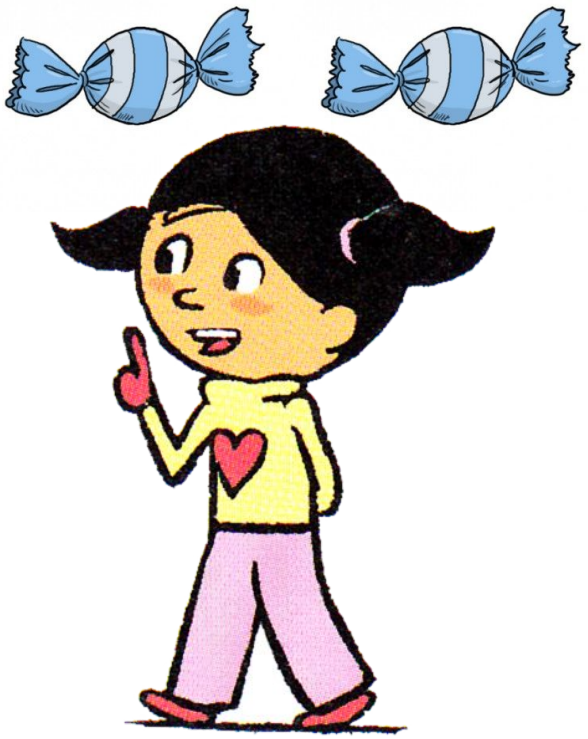

Voici Zoé

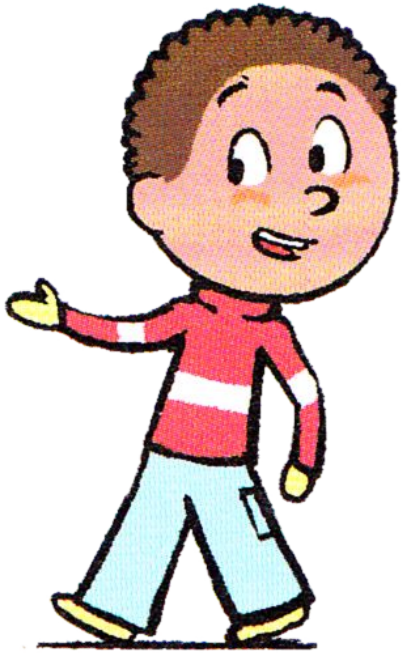

Voici Arthur

Zoé a 2 bonbons. Arthur veut 1 bonbon de plus que Zoé.

Combien Arthur doit-il prendre de bonbons ?

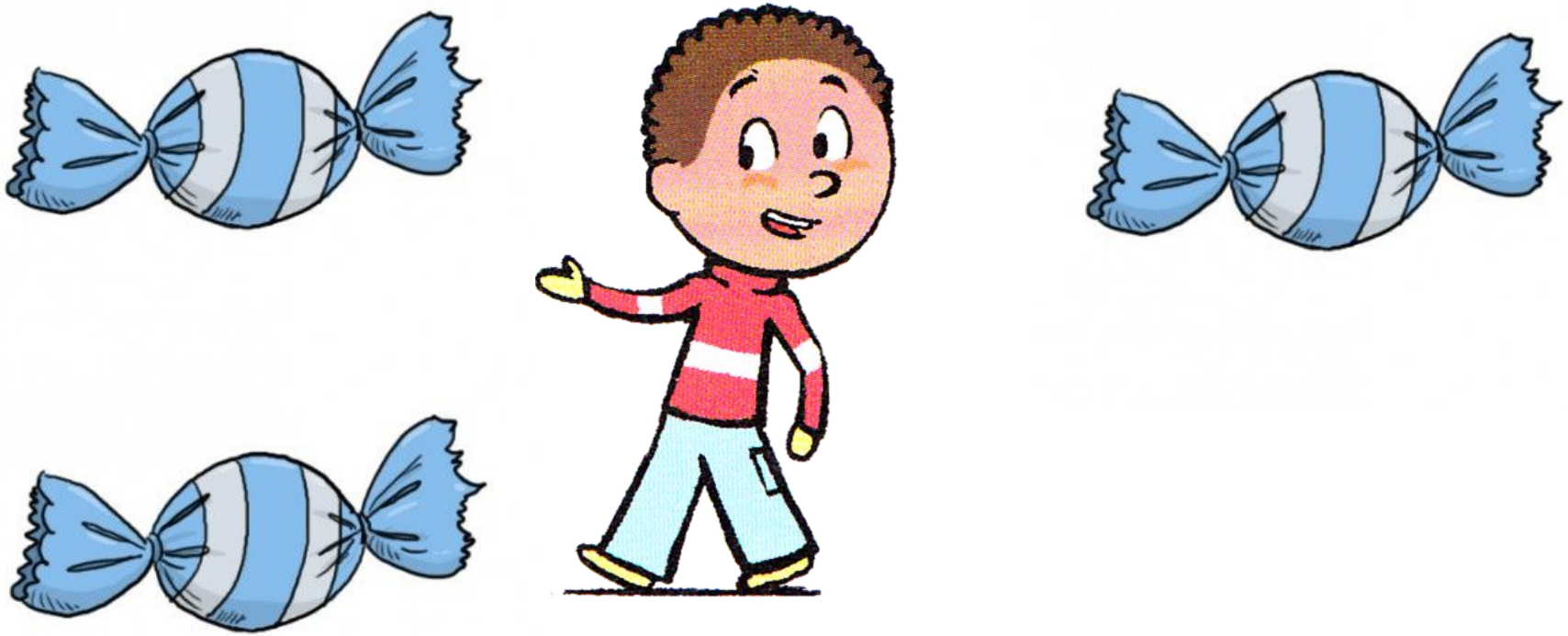

Arthur doit prendre 3 bonbons.

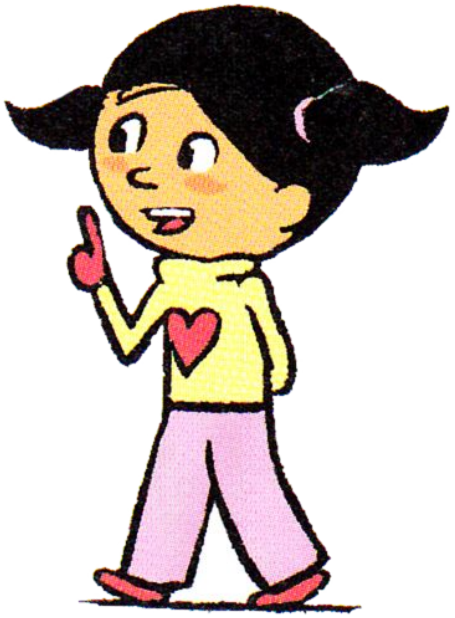

Voici Zoé

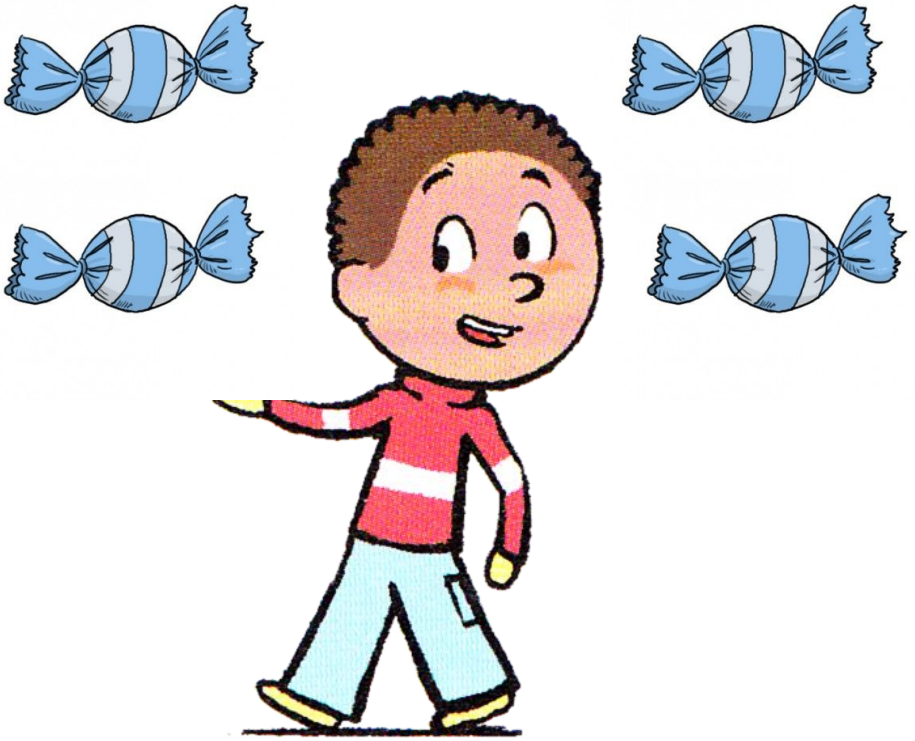

Voici Arthur

Arthur a 4 bonbons. Zoé a 2 bonbons de moins que Arthur.

Combien Zoé a-t-elle de bonbons ?

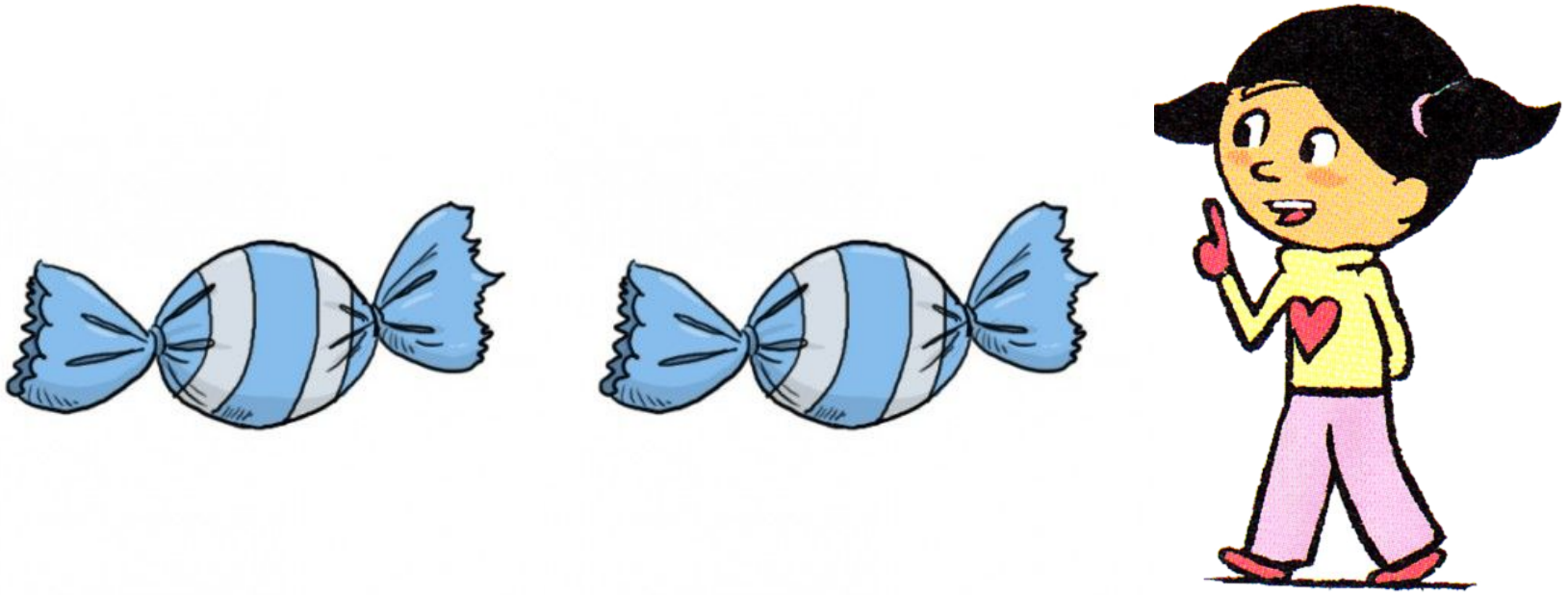

Zoé a 2 bonbons.

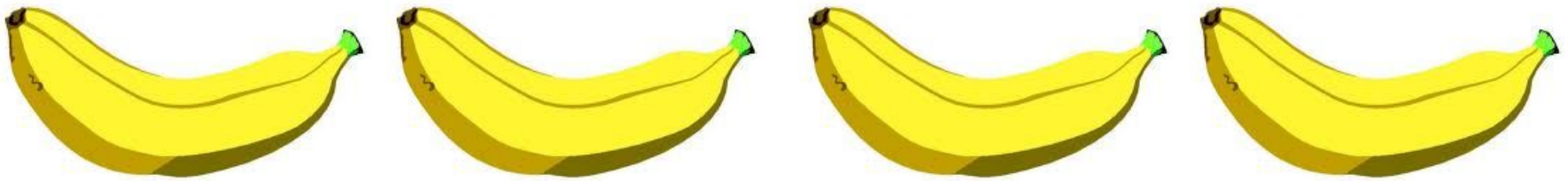

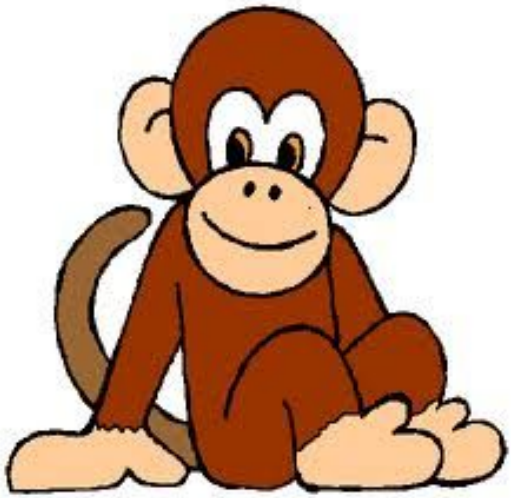

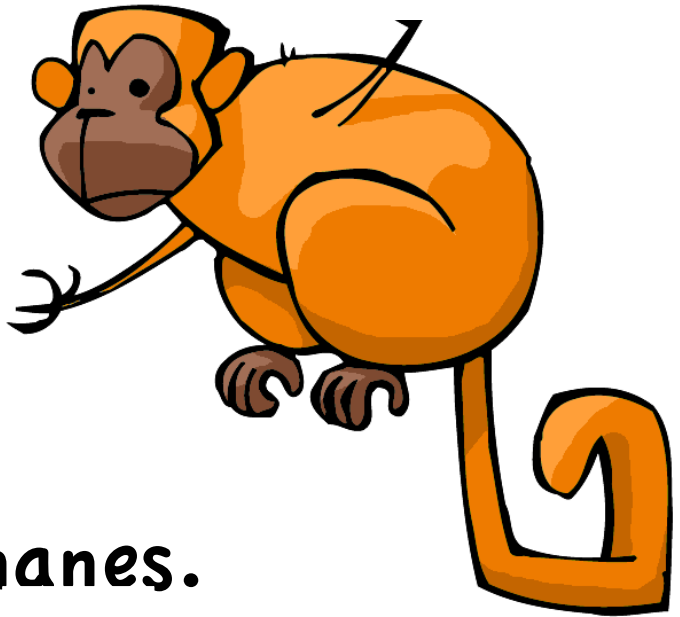

Il y a 4 bananes.
Les 2 singes doivent manger autant de bananes chacun.

Combien peuvent-ils en manger chacun ?

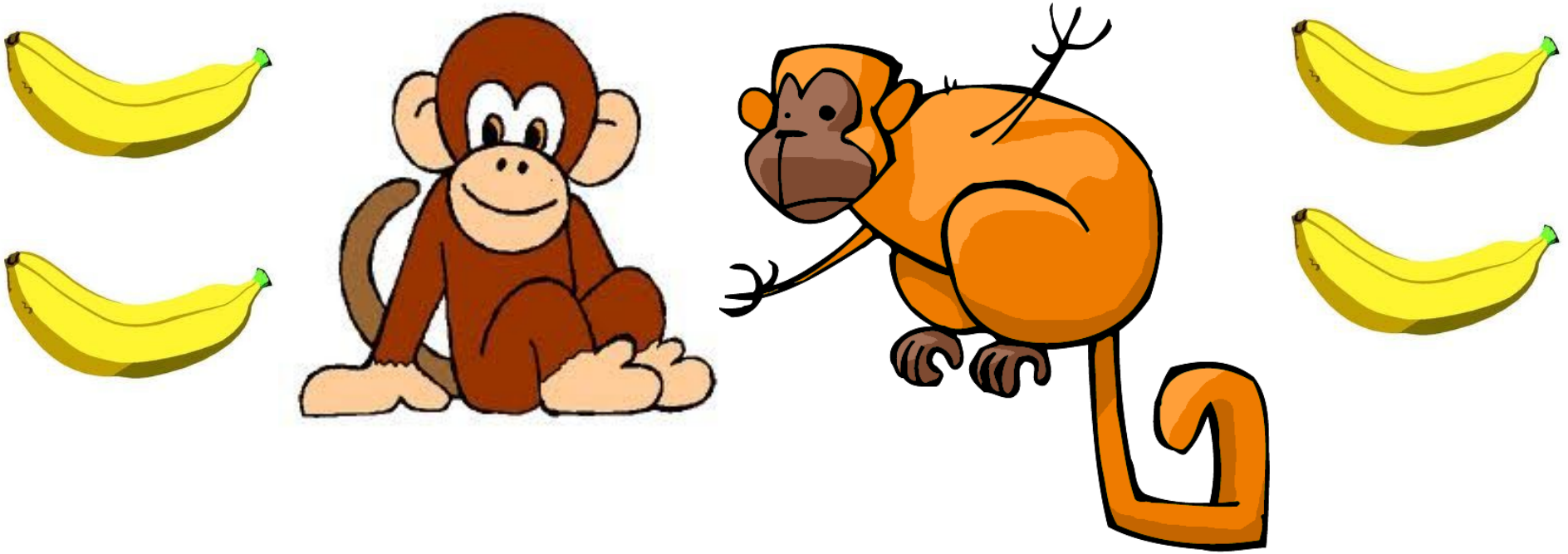

Ils peuvent en manger 2 chacun.

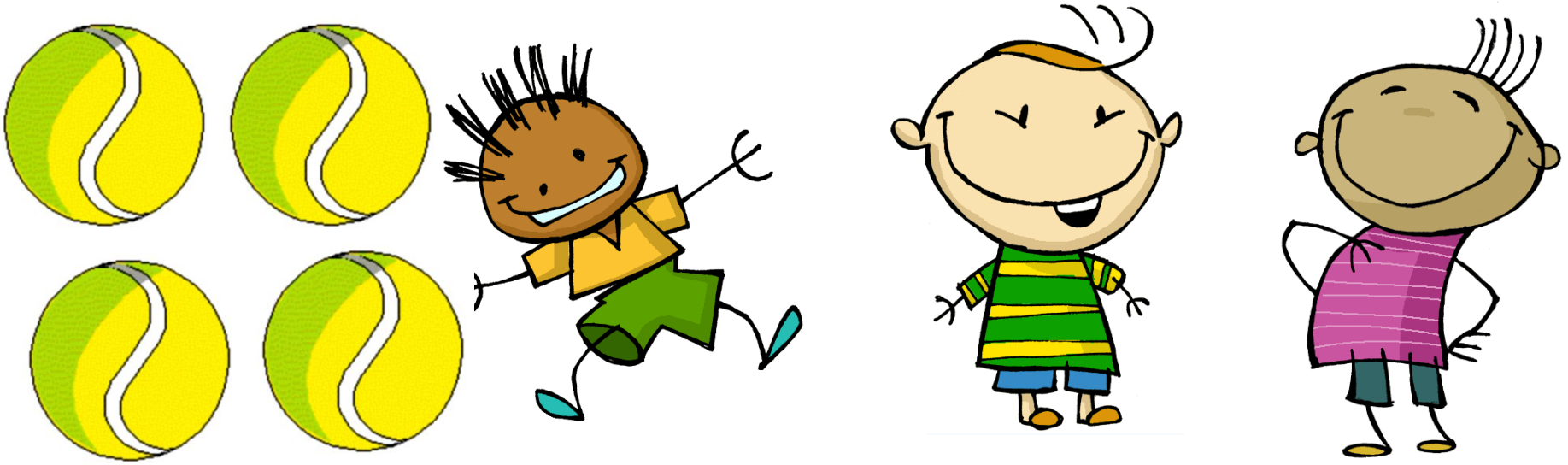

Combien les enfants doivent-ils prendre de balles pour en avoir autant chacun ?

Comparaison de quantités

D.6

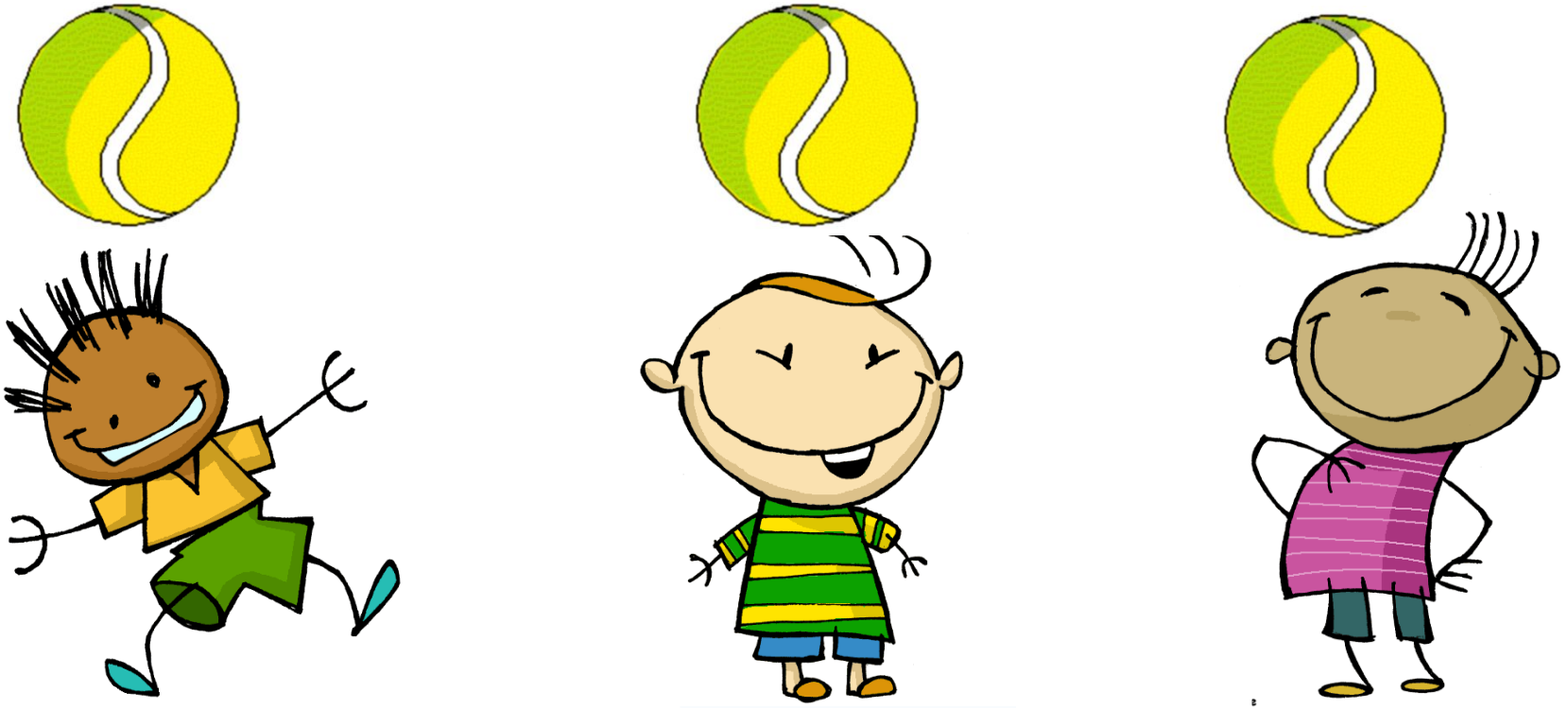

Ils doivent prendre chacun 1 balle.

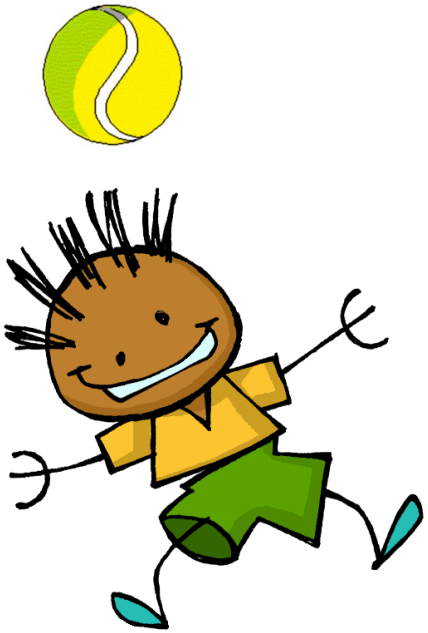

Voici Tim

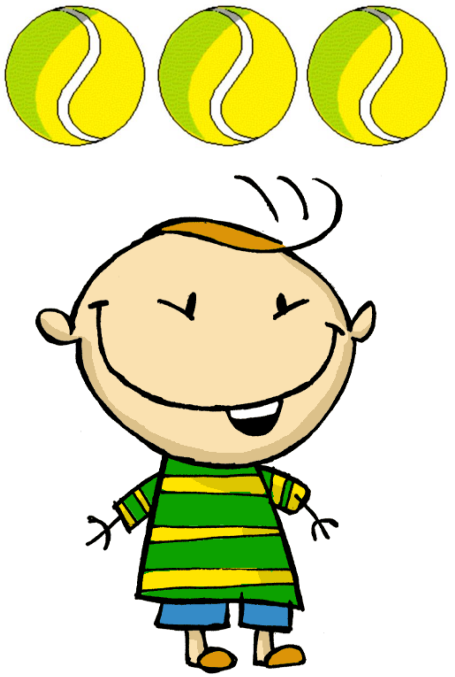

Voici Léo

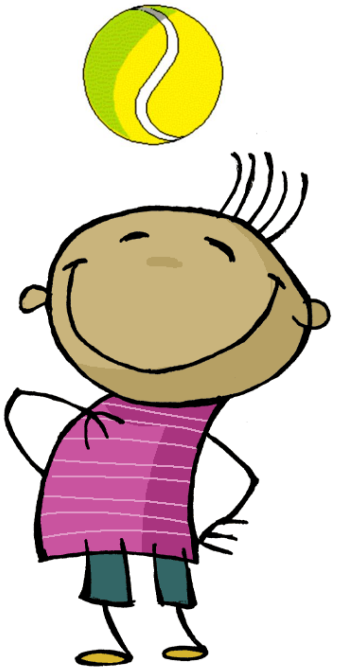

Voici Rose

Combien Rose doit-elle encore prendre de balles pour en voir autant que Léo ?

Comparaison de quantités

D.7

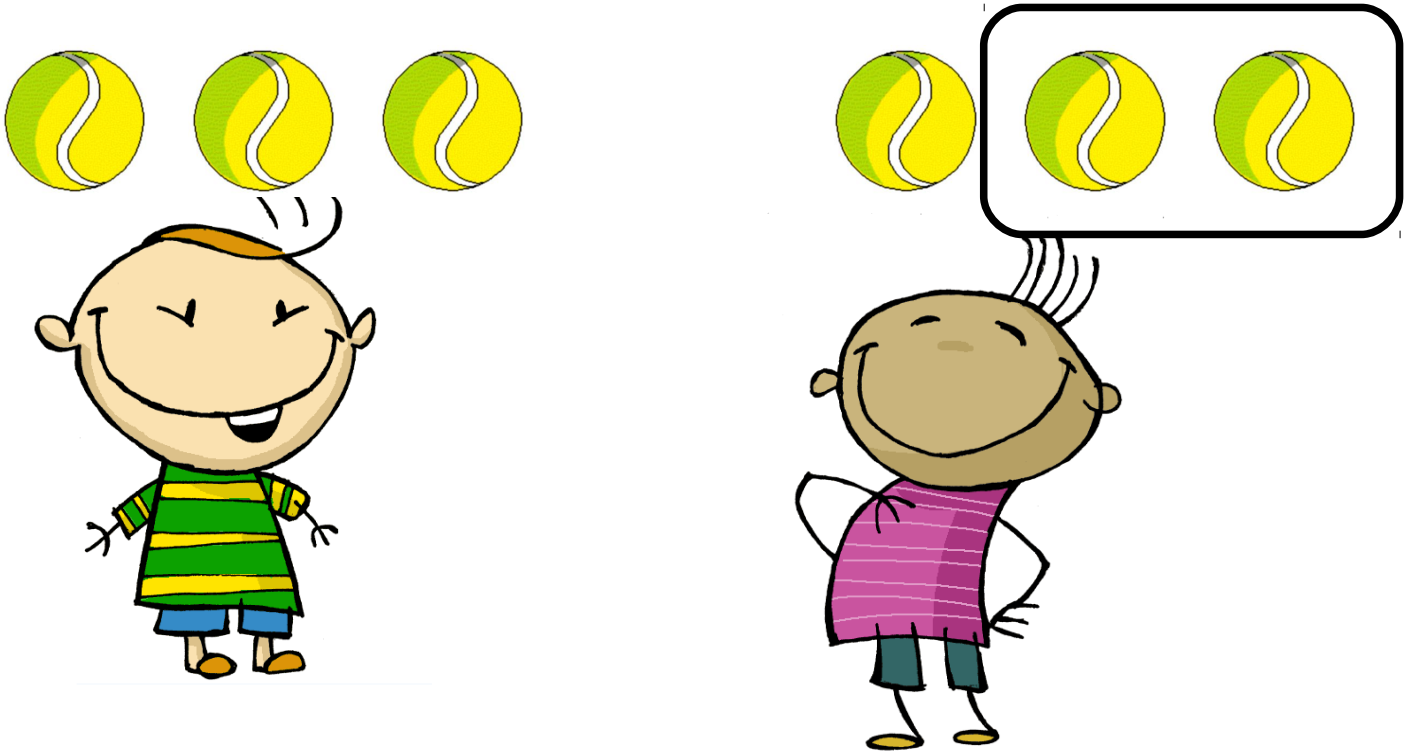

Rose doit prendre encore 2 balles.

N°1

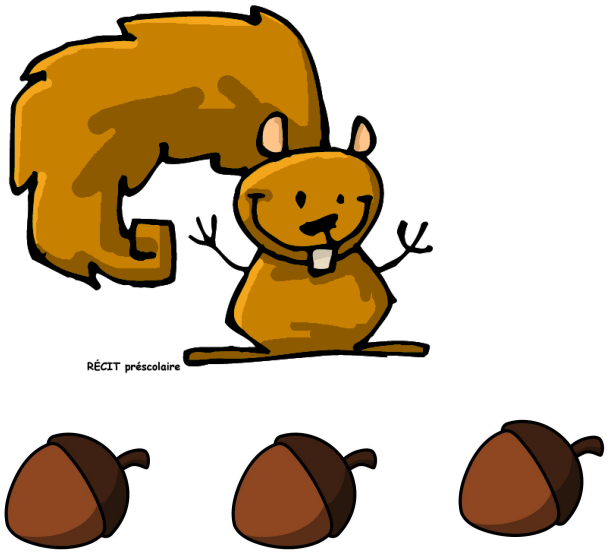

N°2

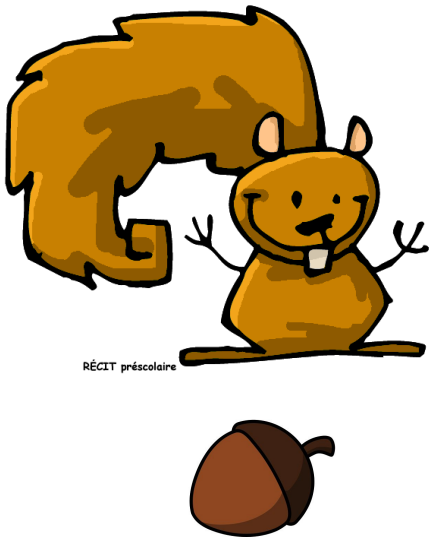

N°3

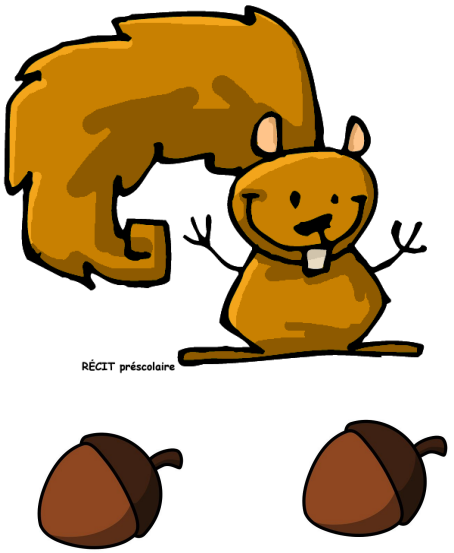

Combien le 2ème et le 3ème écureuil doivent-ils encore ramasser de glands pour en avoir autant que le 1er ?

Comparaison de quantités

D.8

N°2

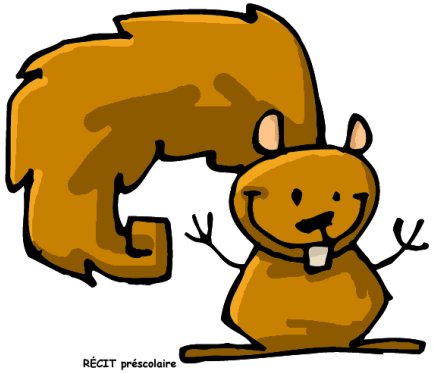

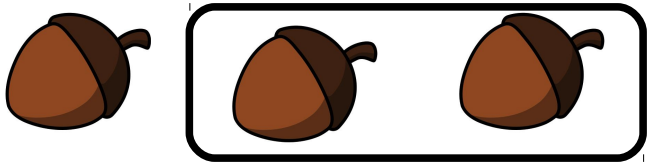

N°3

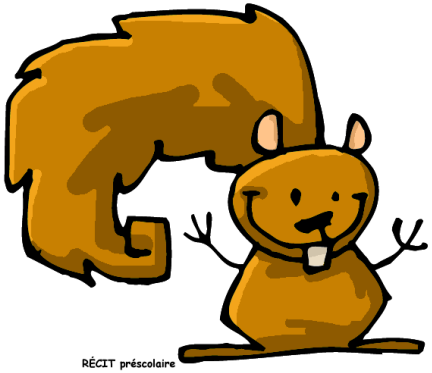

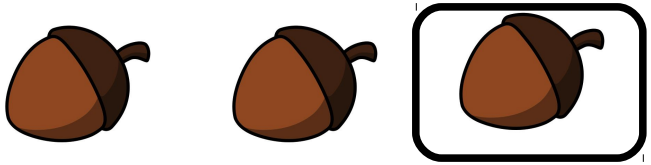

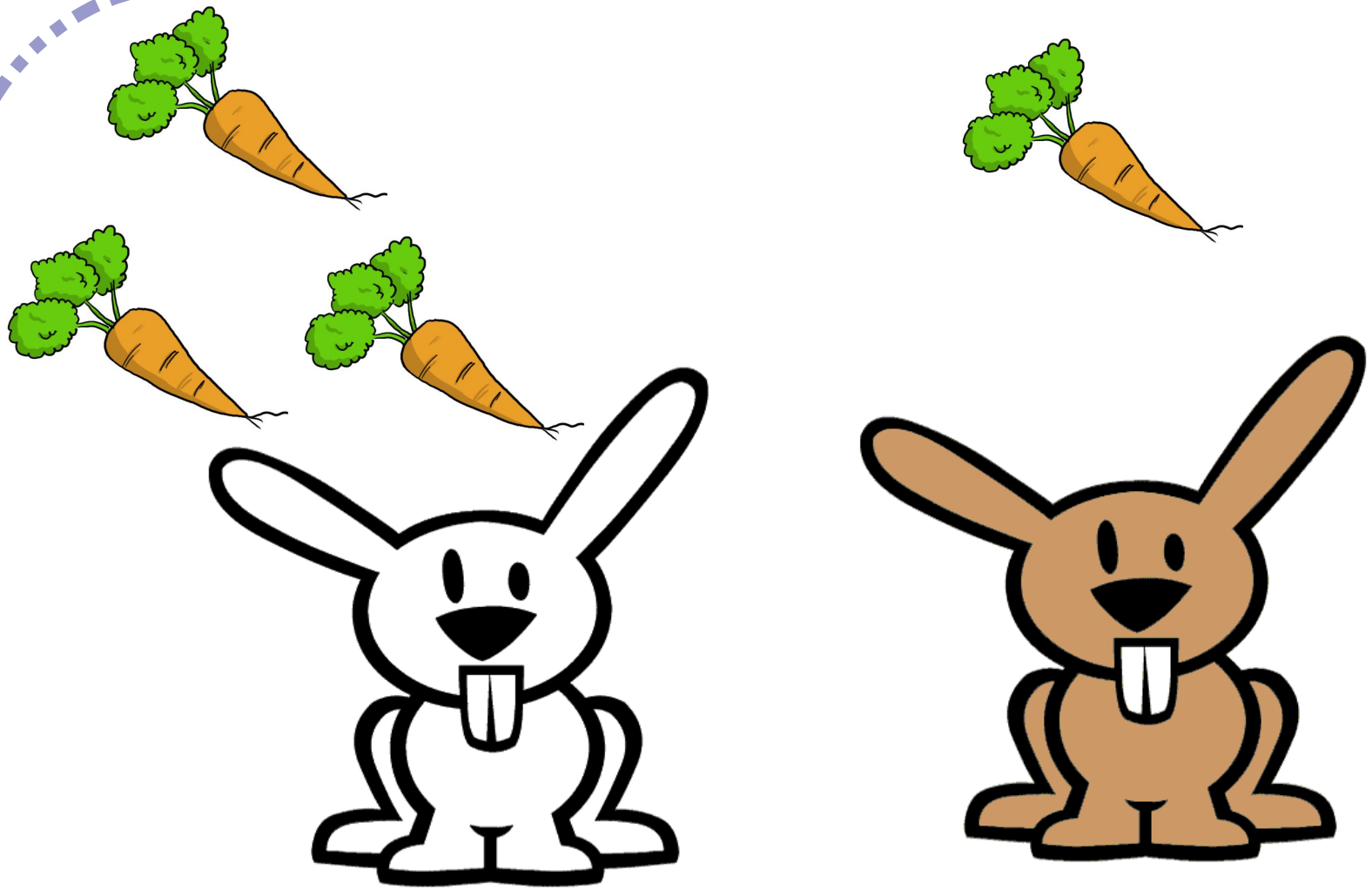

Le 2ème écureuil doit ramasser encore 2 glands.

Le 3ème écureuil doit ramasser encore 1 gland.

Combien le lapin marron doit-il prendre encore de carottes pour en avoir autant que le lapin blanc ?

Comparaison de quantités

D.9

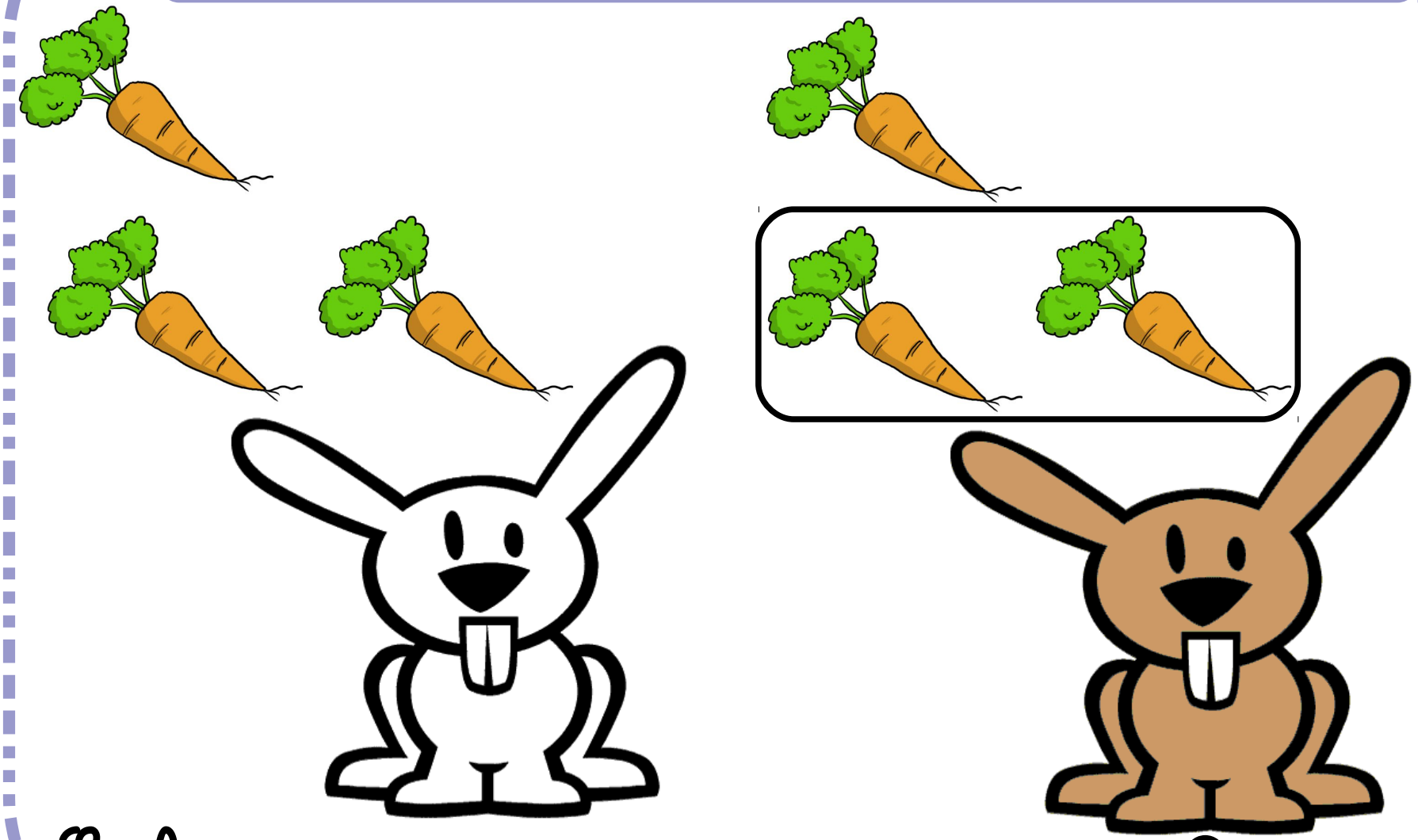

Le lapin marron doit encore prendre 2 carottes.